MATEMATİK

1. SINIF

Adı Soyadı : .....

Numarası : .....

Konu: Eşleştirme Etkinliği 1

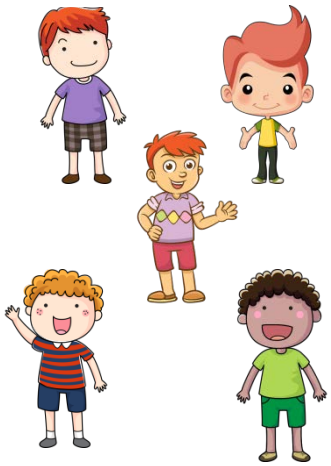

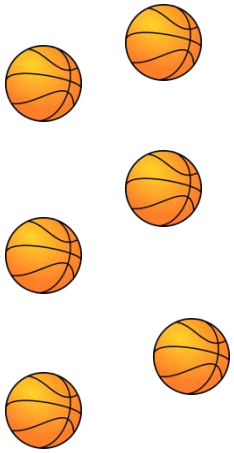

Çocuklar ile topları eşleştirerek sayıları karşılaştırınız.

Fare sayıları ile peynir sayılarını karşılaştırınız. Sayısı daha çok olan grubu söyleyiniz.

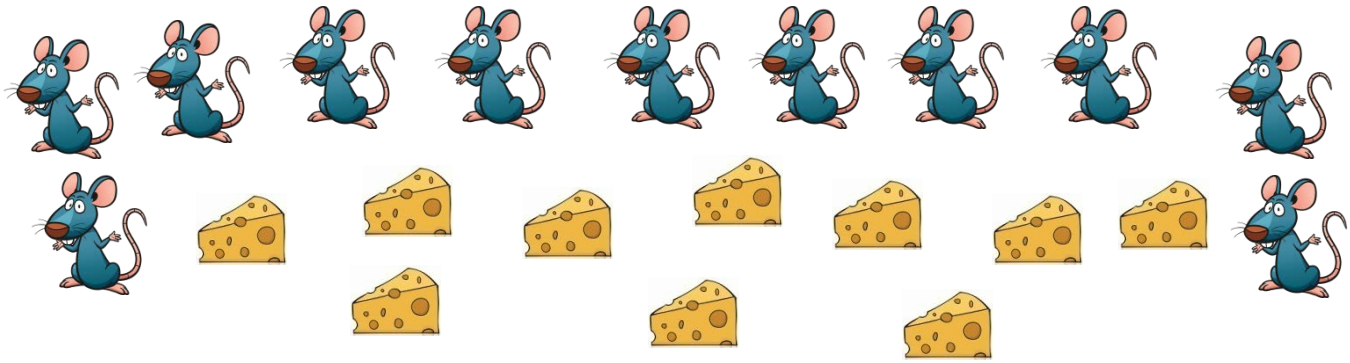

Aşağıdaki nesnelerden hangilerinin sayısı birbirlerine eşittir.

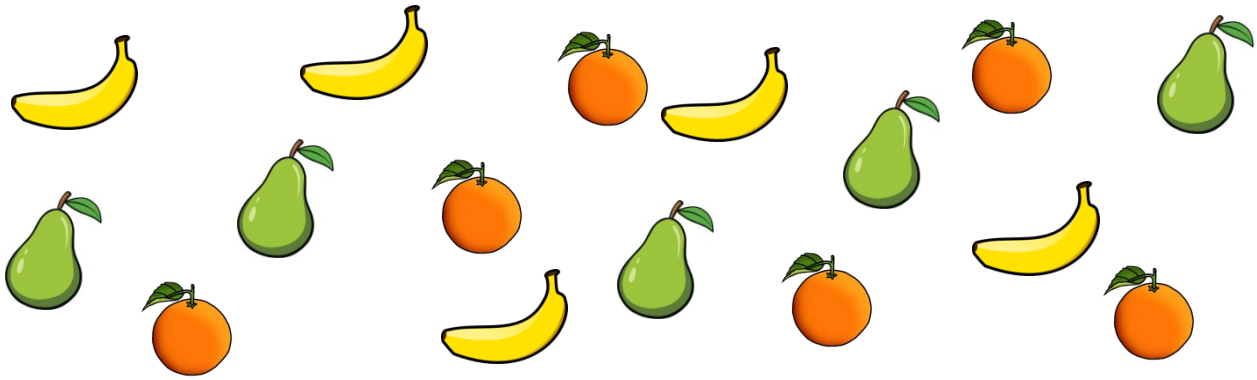

Gruptaki nesneleri birebir eşleyelim. Nesne sayısı az olan grubu işaretleyelim.

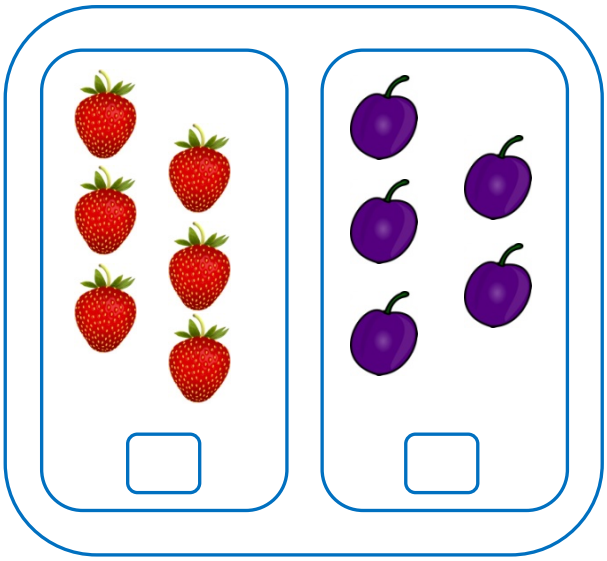

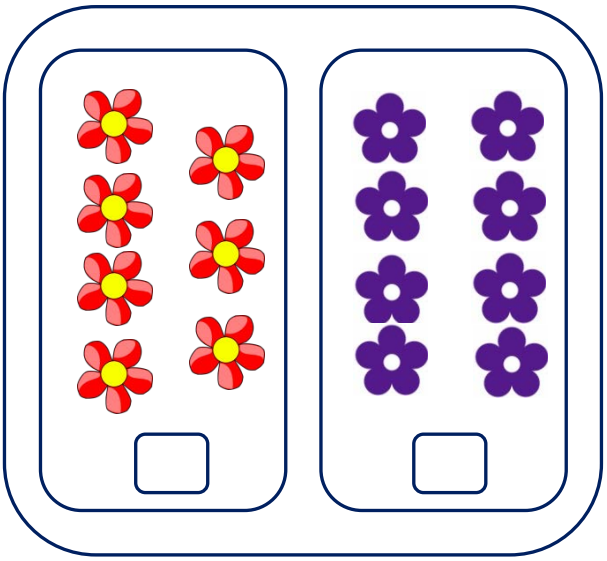

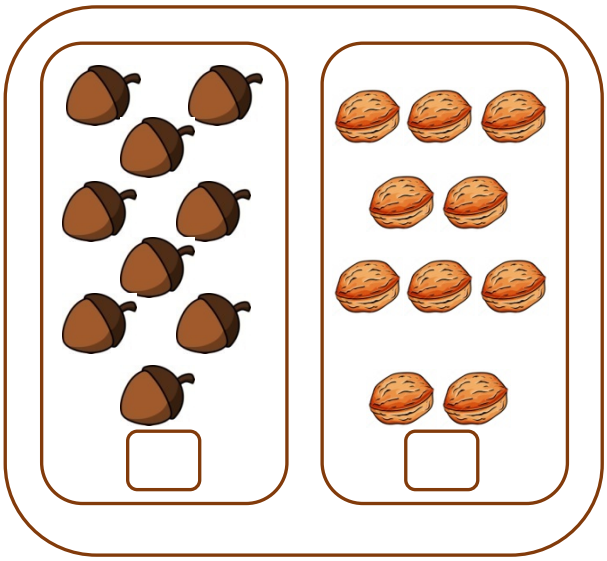

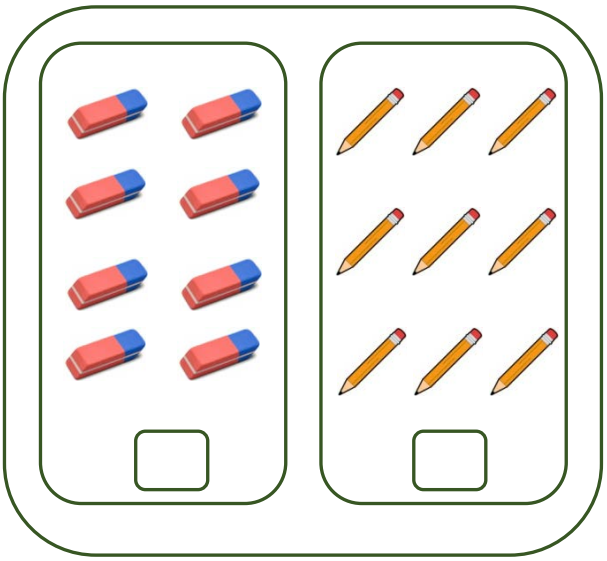

Aşağıdaki meyveleri birebir eşleyelim. Meyve sayısı fazla olanları işaretleyelim.

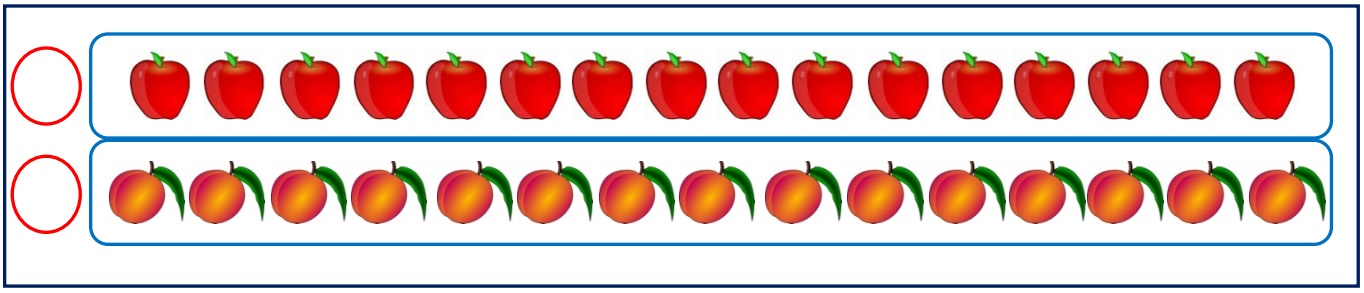

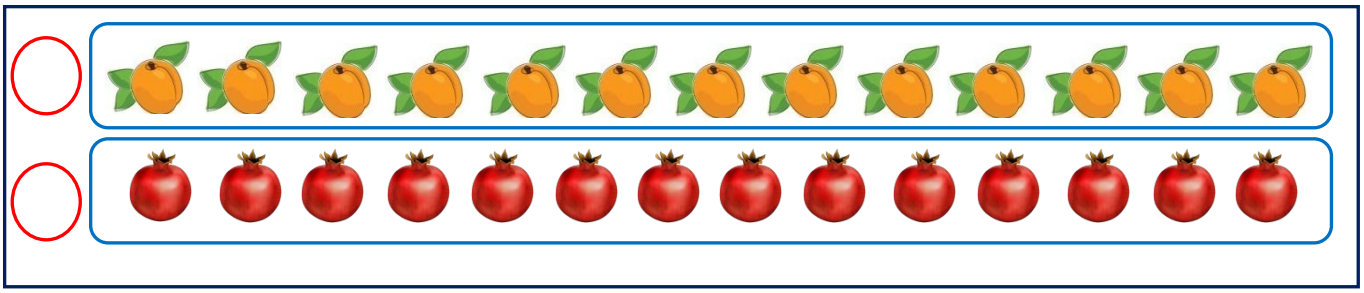