

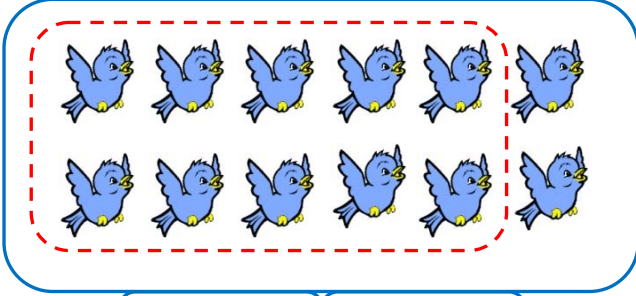


Adı Soyadı :

Numarası :

Konu: Onluk ve Birlikleri Tanıyalım Etkinliği 3

Aşağıdaki varlıkların sayısını örnekteki gibi altlarına yazalım.




Onluk

Birlik


1

2




Onluk

Birlik




Onluk

Birlik



Onluk

Birlik



Onluk


Birlik




Onluk


Birlik

Aşağıda verilen tabloları örnekteki gibi doldurunuz.


 1 onluk 1 birlik	Onluk	Birlik
	1	1
	11	
	On bir	

 onluk birlik	Onluk	Birlik


	
	

 onluk birlik	Onluk	Birlik


	
	

 onluk birlik	Onluk	Birlik

 onluk birlik	Onluk	Birlik


	
	

 onluk birlik	Onluk	Birlik

 onluk birlik	Onluk	Birlik

 onluk birlik	Onluk	Birlik