MATEMATİK

1. SINIF

Adı Soyadı : .....

Numarası : .....

Konu: Sayıları Tanıyalım 1

Aşağıda verilen varlıkların sayılarını örnekteki gibi yazalım.

0									
	1								

Aşağıdaki nesneleri sayınız. Nesnelerin sayılarını kutulara yazınız.

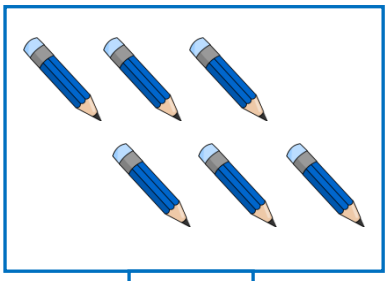

.....

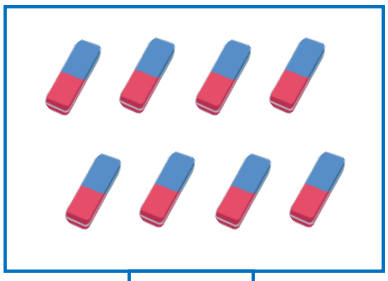

.....

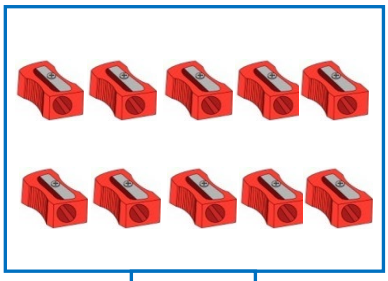

.....

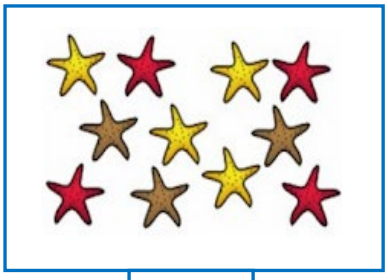

.....

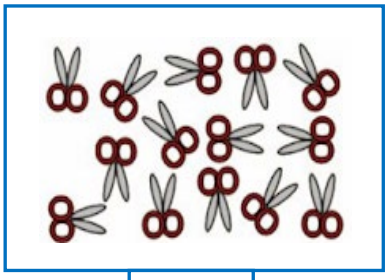

.....

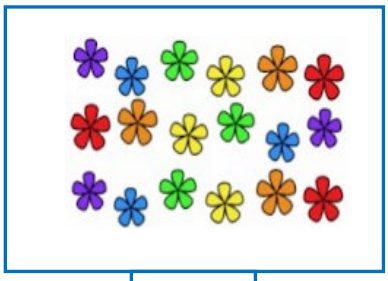

.....

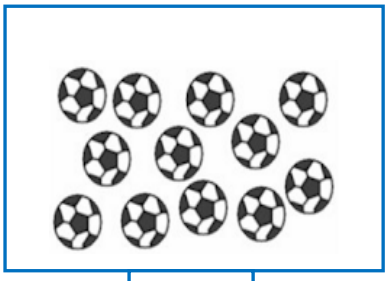

.....

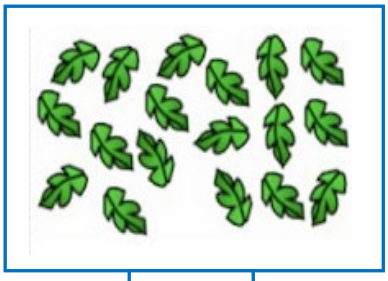

.....

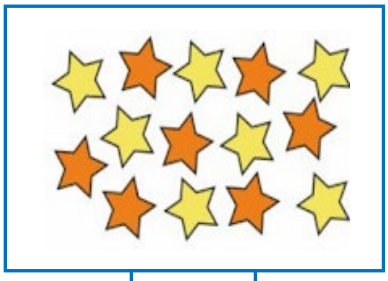

.....

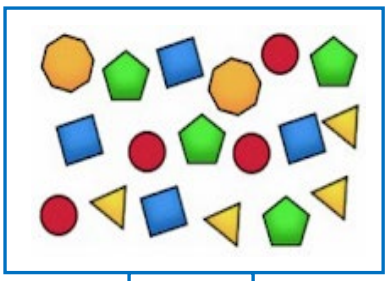

.....

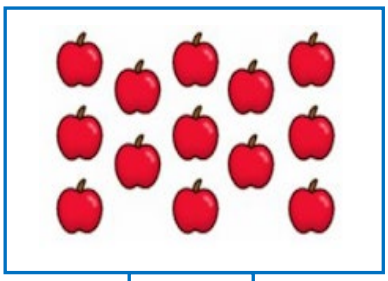

.....

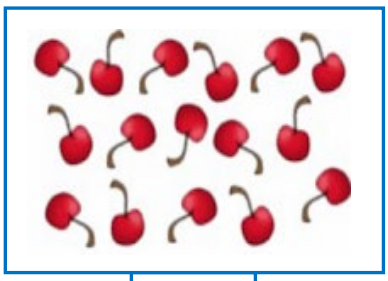

.....