# PARALARIMIZ

**1 .**

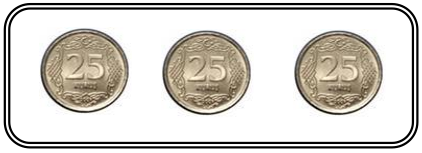

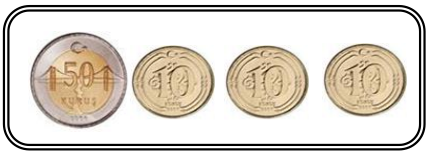

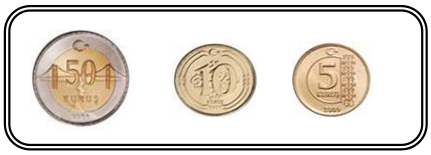

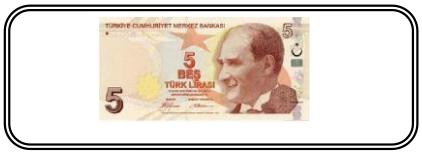

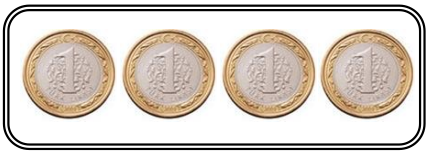

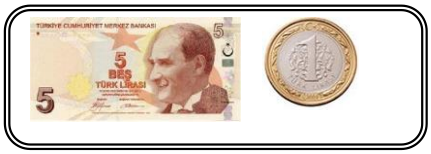

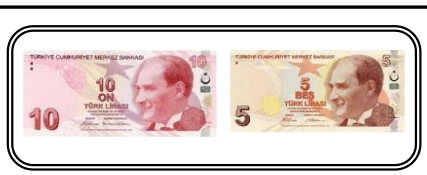

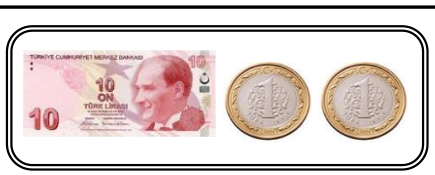

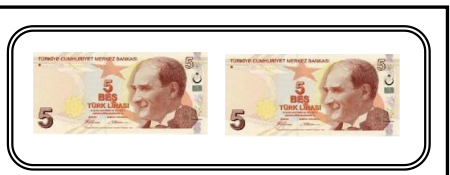

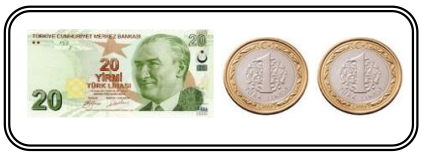

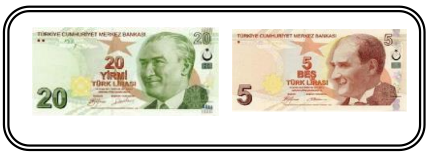

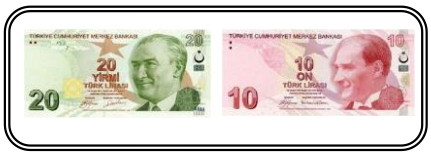

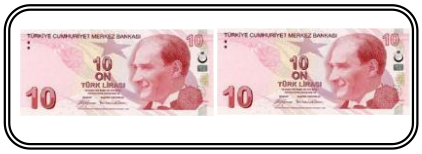

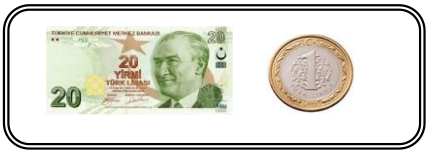

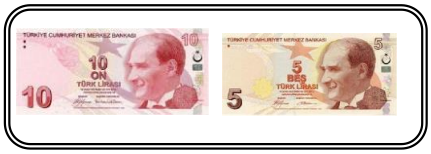

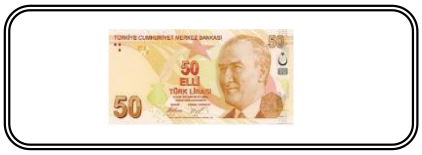

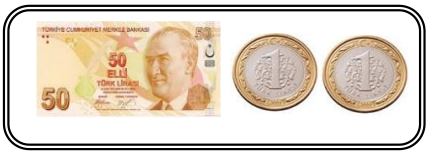

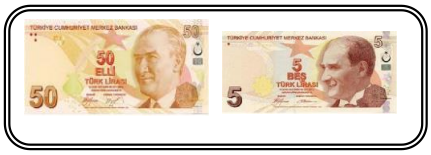

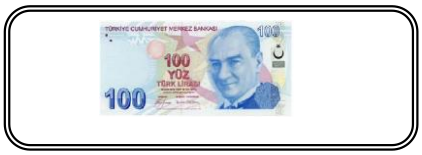

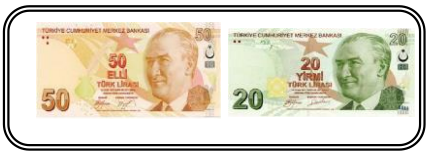

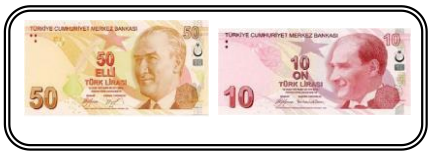

**Etkinlik** : Aşağıda gruplar halinde verilen paralardan değeri en fazla olanı işaretleyiniz.

www.mebders.com zmocit58