PARALARIMIZ

1 .

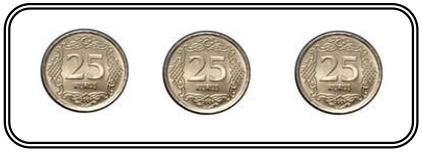

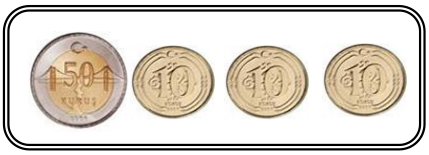

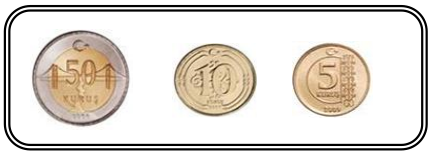

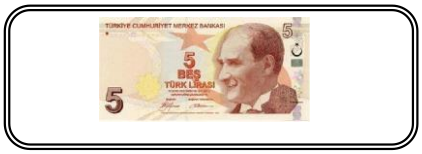

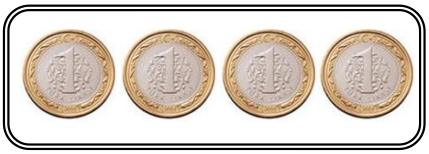

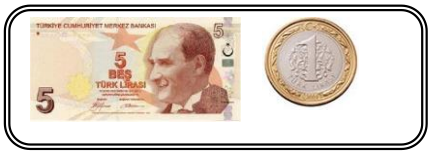

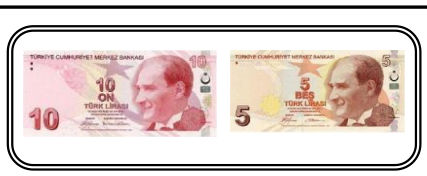

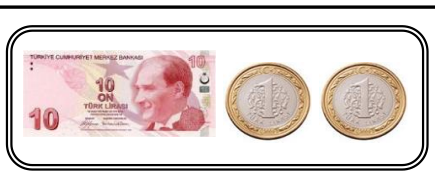

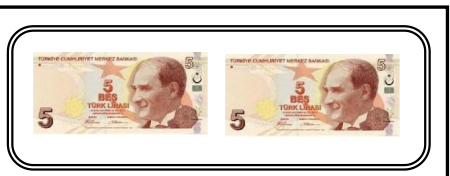

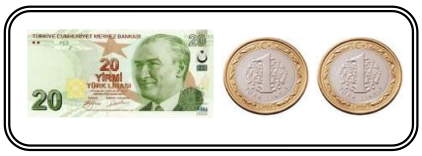

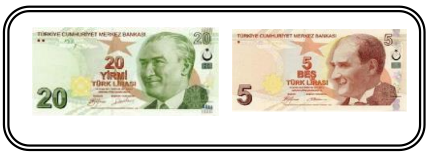

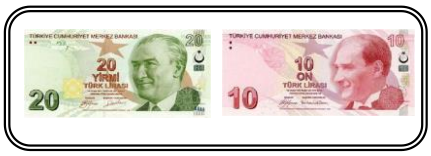

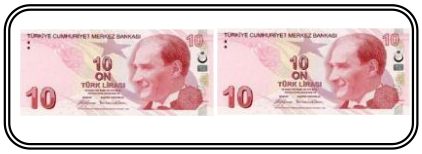

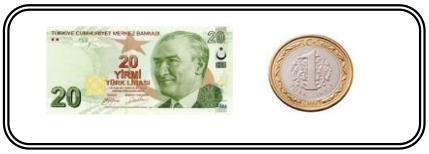

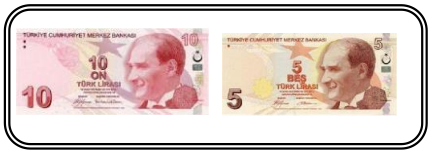

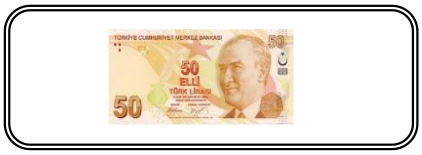

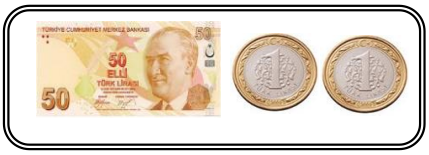

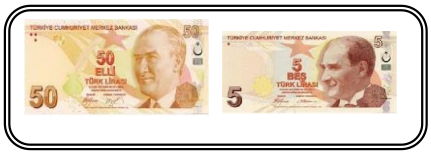

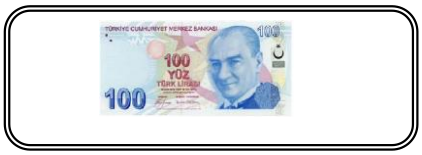

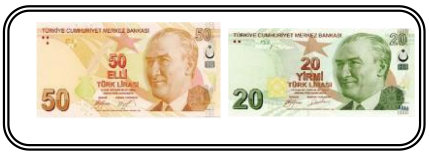

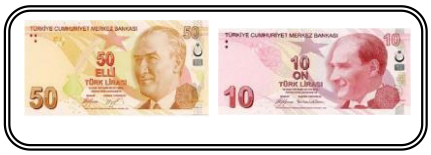

Etkinlik : Aşağıda gruplar halinde verilen paralardan değeri en fazla olanı işaretleyiniz.

www.mebders.com zmocit58