3. Sınıf

MATEMATİK

Adı ve Soyadı : .....

Sınıfı : ..... Numarası : .....

ŞEKİLLERİN ÇEVRE UZUNLUKLARI

Aşağıdaki şekillerin çevre uzunluklarının kaç birim olduğunu bulalım. (İki nokta arası 1 birimdir.)

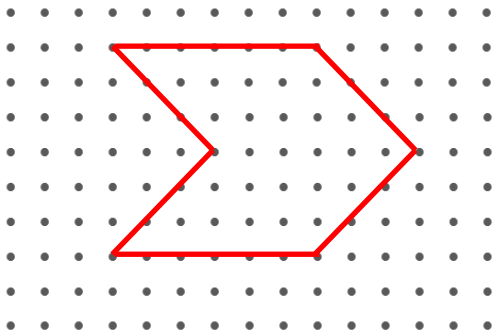

Şeklin çevresi ..... birimdir.

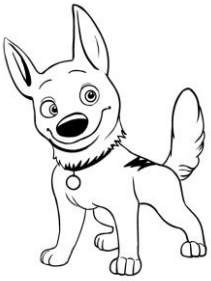

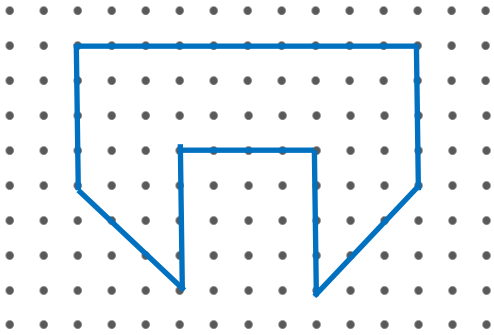

Şeklin çevresi ..... birimdir.

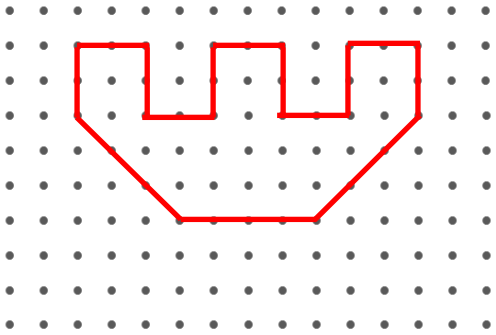

Şeklin çevresi ..... birimdir.

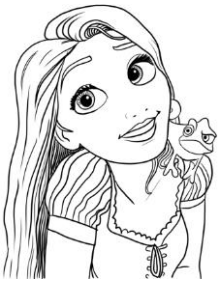

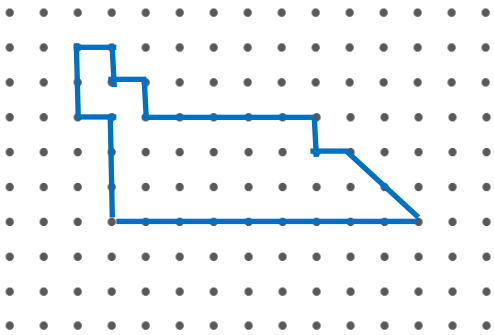

Şeklin çevresi ..... birimdir.

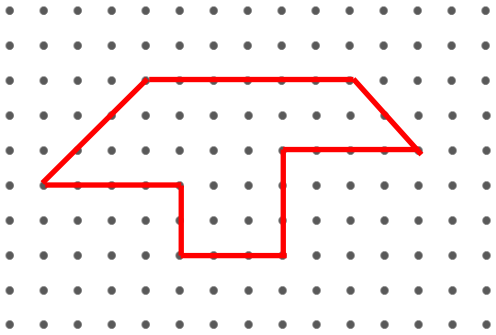

Şeklin çevresi ..... birimdir.

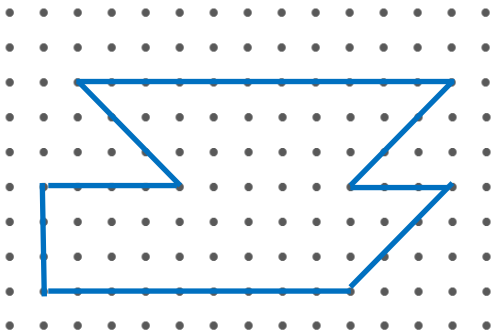

Şeklin çevresi ..... birimdir.

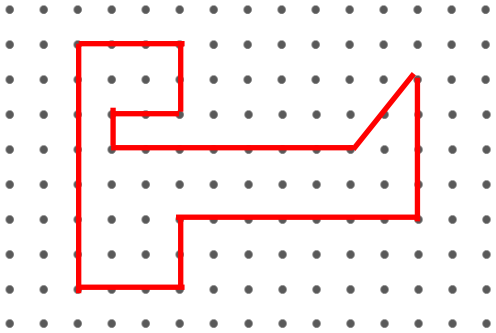

Şeklin çevresi ..... birimdir.

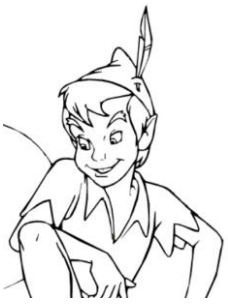

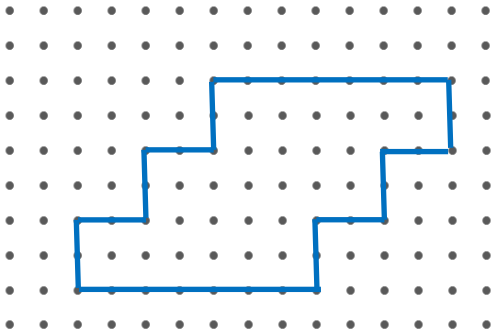

Şeklin çevresi ..... birimdir.