Adı ve Soyadı : .....
Sınıfı : ..... Numarası : .....

SIVI ÖLÇME

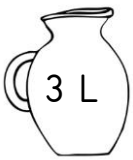

Aşağıdaki miktarları verilen suların kaç tane yarım litre olduğunu işlem yaparak bulalım.

İŞLEM

.....
Yarım litre

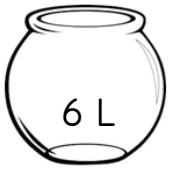

İŞLEM

.....
Yarım litre

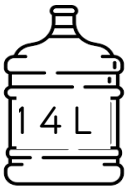

İŞLEM

.....
Yarım litre

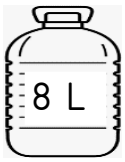

İŞLEM

.....
Yarım litre

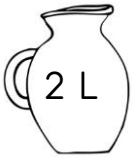

İŞLEM

.....
Yarım litre

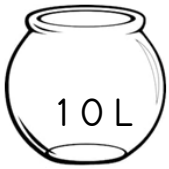

İŞLEM

.....
Yarım litre

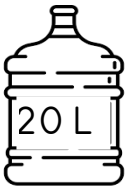

İŞLEM

.....
Yarım litre

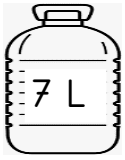

İŞLEM

.....
Yarım litre

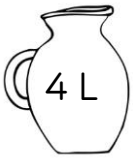

İŞLEM

.....
Yarım litre

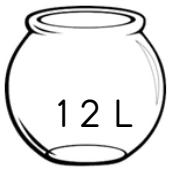

İŞLEM

.....
Yarım litre

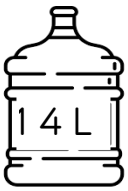

İŞLEM

.....
Yarım litre

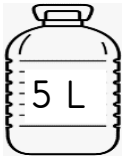

İŞLEM

.....
Yarım litre