MATEMATİK

1. SINIF

Adı Soyadı : .....

Numarası : .....

Konu: Nesneleri Sayalım 3

Her satırdaki elma sayısını, örnekteki gibi boyayarak başta gösterilen sayıya tamamlayınız.

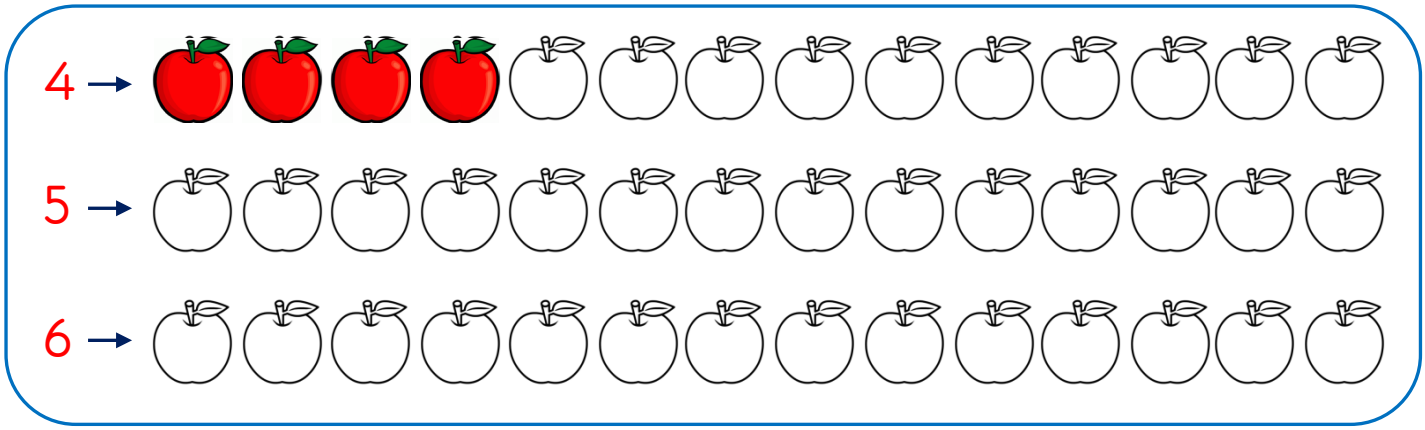

Her satırdaki armut sayısını, boyayarak başta gösterilen sayıya tamamlayınız.

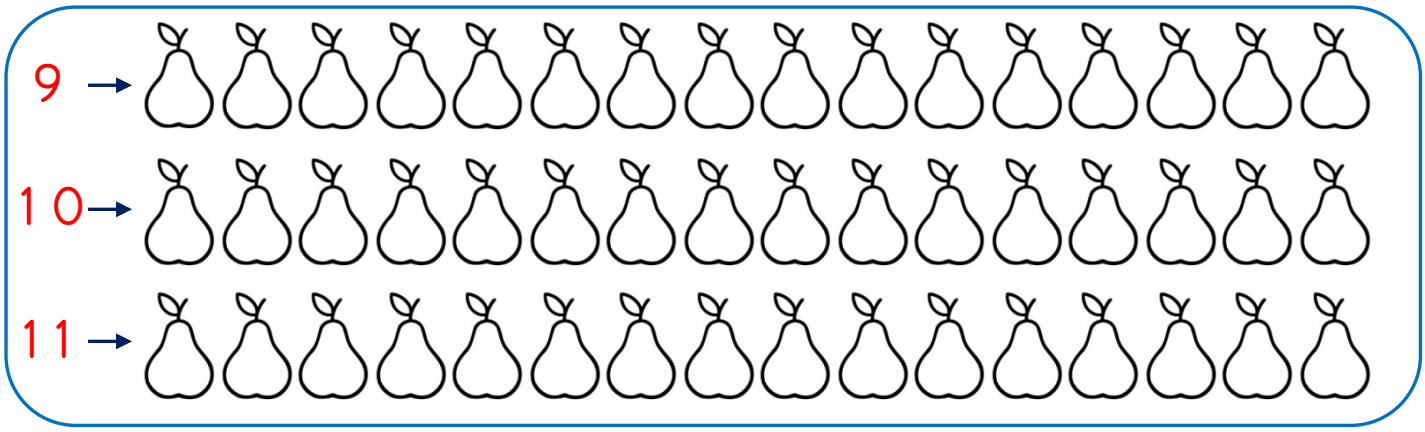

Her satırdaki çilek sayısını, boyayarak başta gösterilen sayıya tamamlayınız.

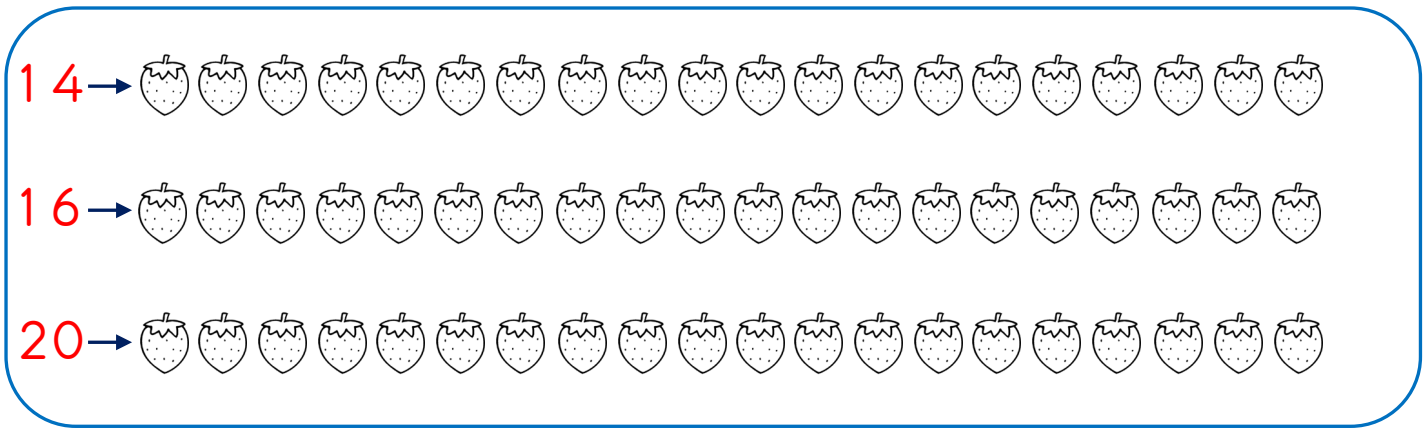

Aşağıdaki varlıkları uygun sayılarla eşleştiriniz.

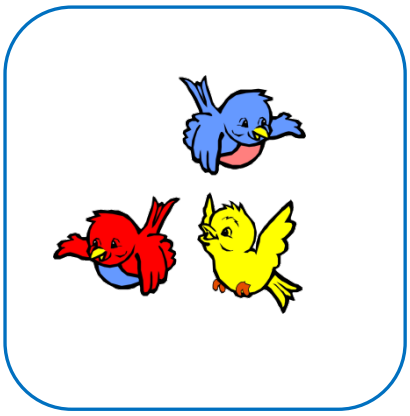

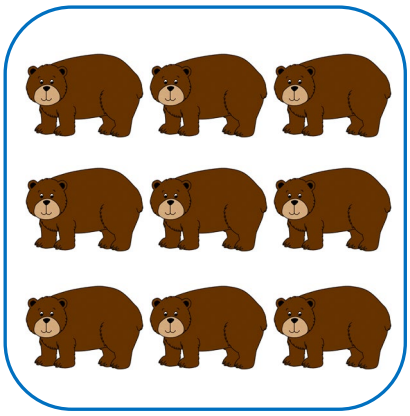

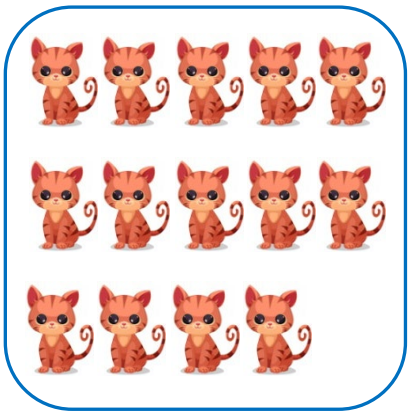

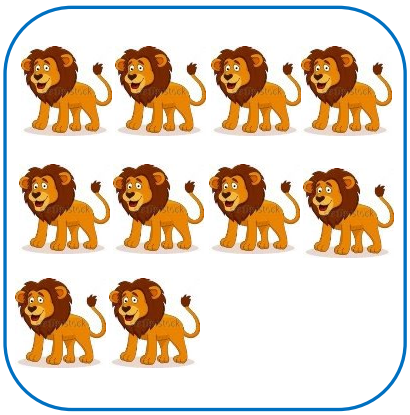

7

10

11

9

14

6

8

20

3

16

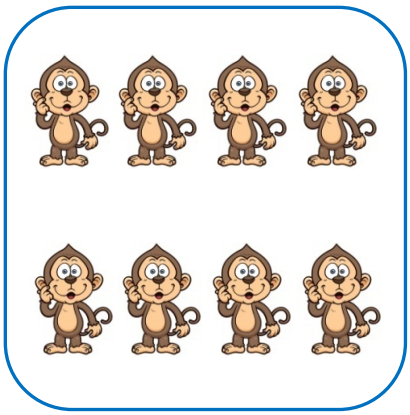

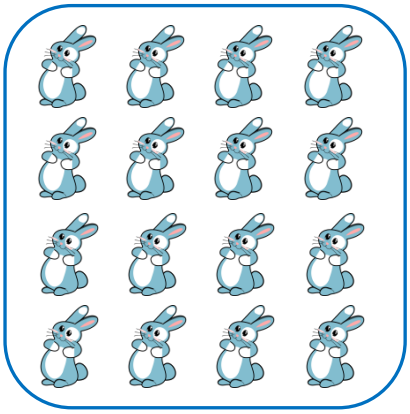

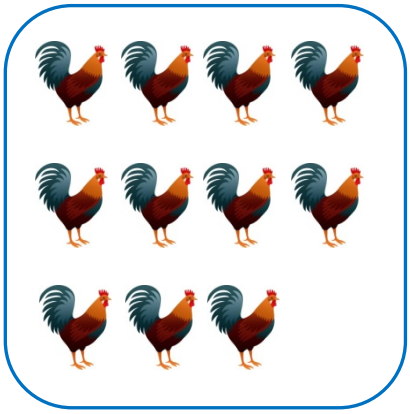

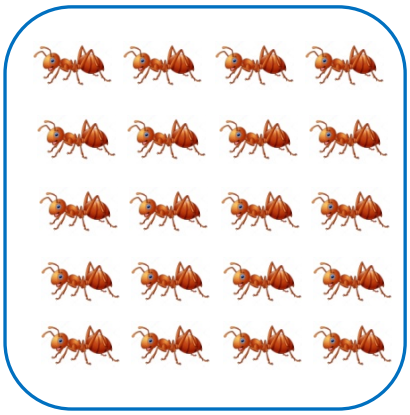

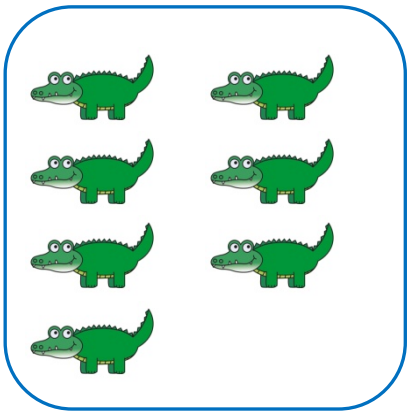

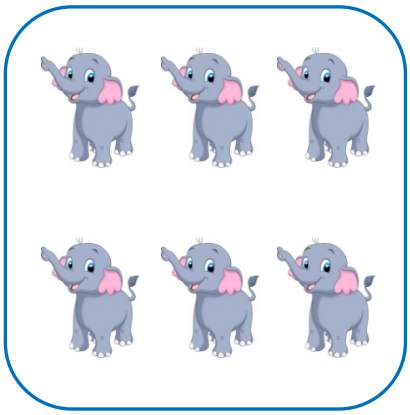

Eksik bırakılan sayıları yazalım.

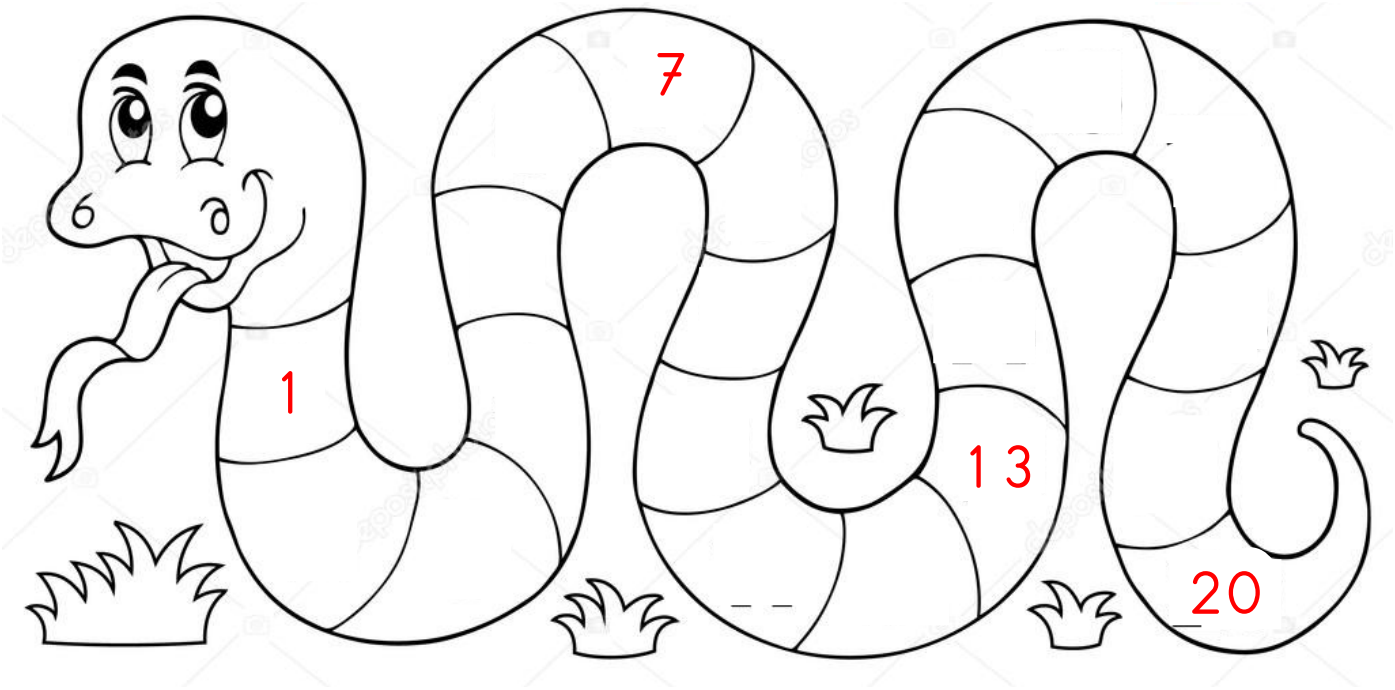

→ 7'den önce gelen sayıyı maviye boyayınız.

→ 20 ile 18 arasındaki sayıyı sarıya boyayınız.

→ 13 ile 15 arasındaki sayıyı pembeye boyayınız.

→ 3'den sonra gelen sayıyı yeşile boyayınız.

Aşağıda Ali'nin yazdığı sayı hangi iki sayı arasındadır? İşaretleyiniz.

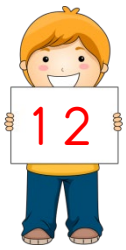

→ ◯ 9 ..... 11 ◯ 13 ..... 15 ◯ 11 13

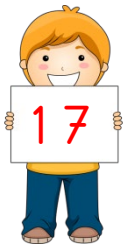

→ ◯ 12 ..... 14 ◯ 16 ..... 18 ◯ 13 15

1 'den başlayarak ortaya çıkan resmi boyayınız.

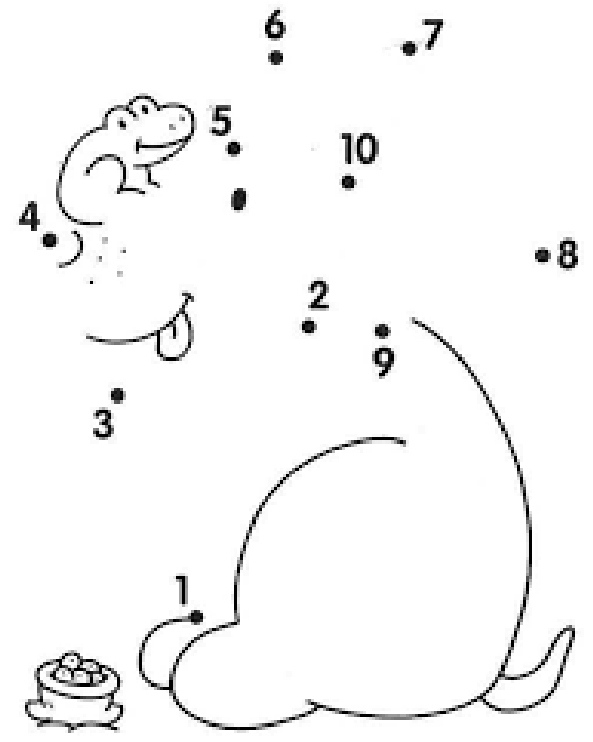

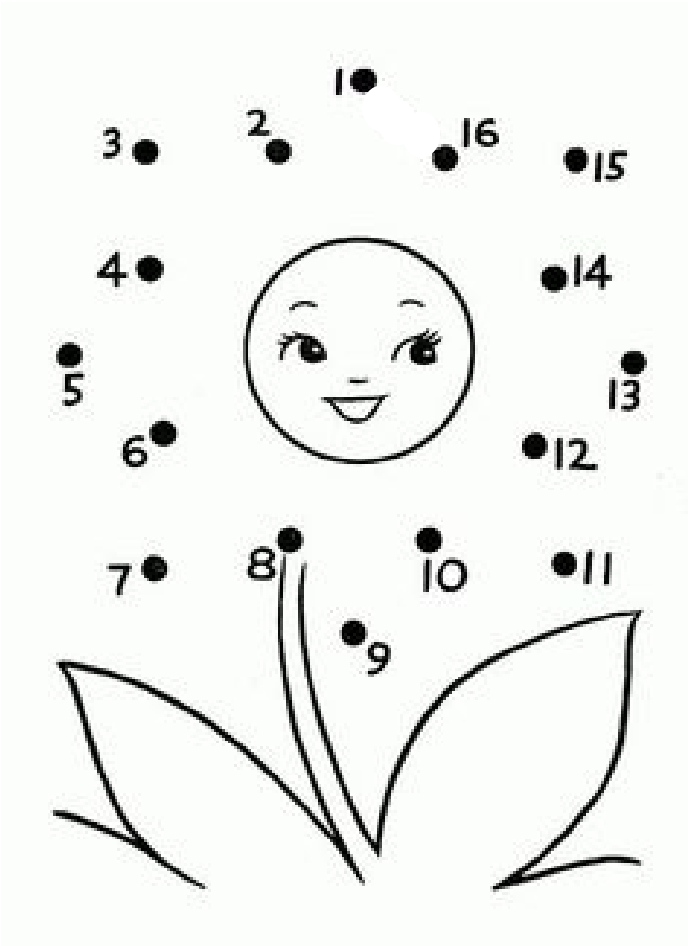

1 'den başlayarak ortaya çıkan resmi boyayınız.

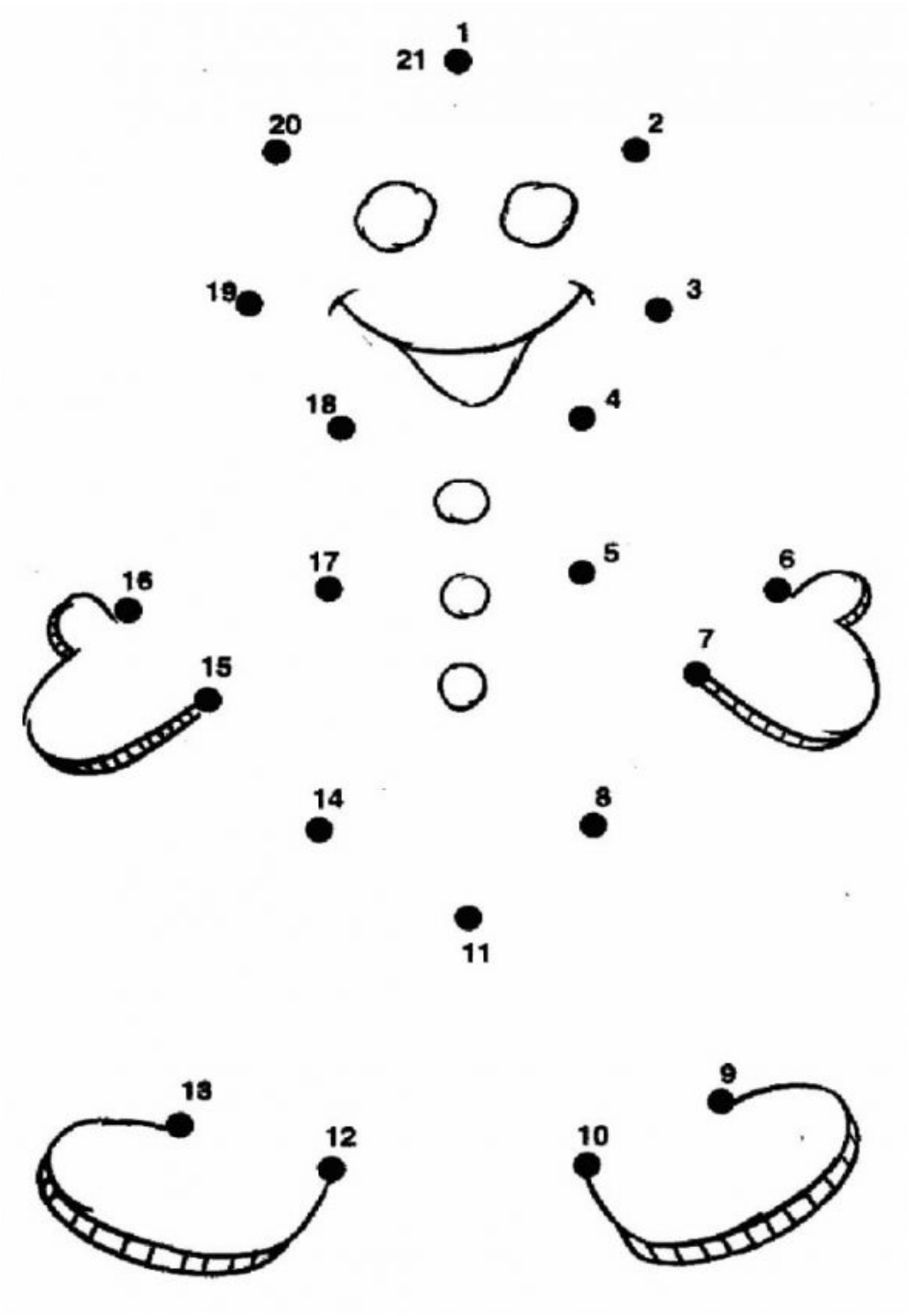