Adı : .....
Soyadı: .....

3. Sınıf
Matematik

Uzamsal İlişkiler-1

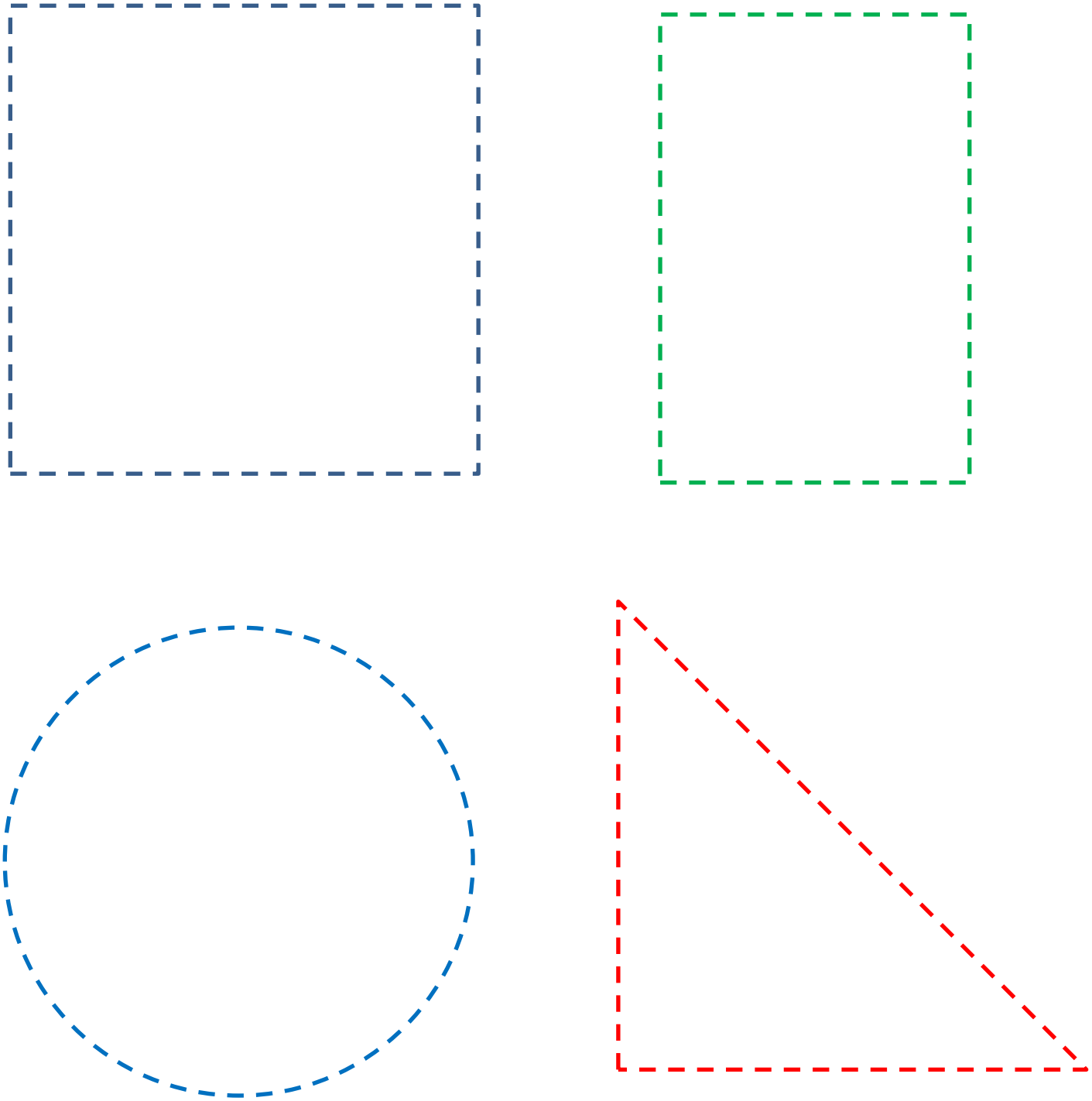

Geometrik şekilleri kenarlarından düzgünce kesiniz.
Tam ortadan ikiye katlayınız.
Oluşan orta çizgisini (simetri doğrusunu kırmızı kalemle çiziniz. Farklı simetri doğruları yapınız.

COPYRIGHT
Mustafa Kabul