Adı : .....
Soyadı: .....

2. Sınıf
Matematik

Tartma-1

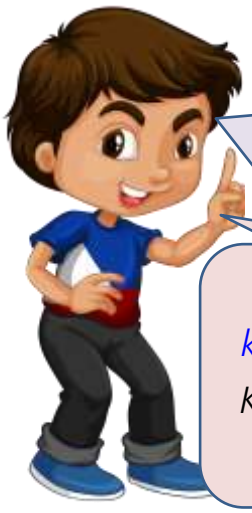

Nesnelerin ağırlıklarını (kütle) eşit kollu terazi ile tartarak ölçeriz.

Nesnelerin ağırlıklarını kilogram olarak belirtiriz. Kilogram kısaca "kg" diye yazılabilir.

Eşit kollu terazi genelde pazarlarda kullanılır.

Bakkal ve marketlerde elektronik terazi kullanılır. Baskülle de kendi ağırlığımızı ölçebiliriz.

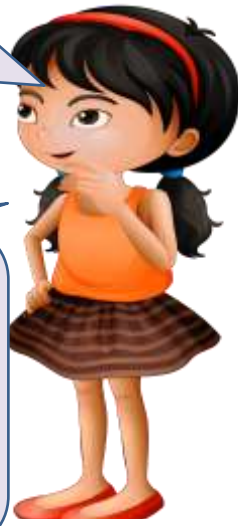

Kütle (ağırlık) ölçmeye yarayan aletlerin isimlerini eşleştiriniz.

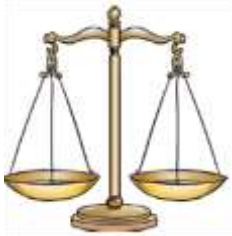

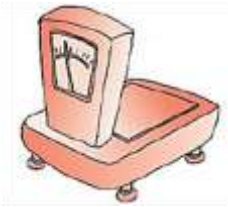

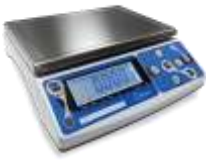

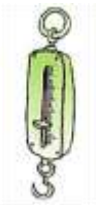

Elektronik terazi ***Kantar*** ***Eşit kollu terazi*** ***Baskül***

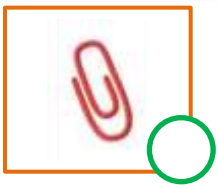

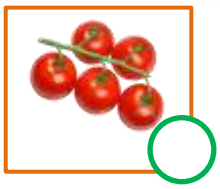

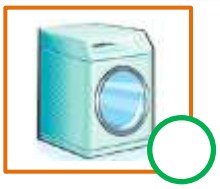

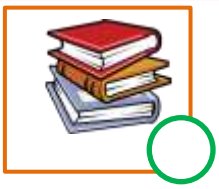

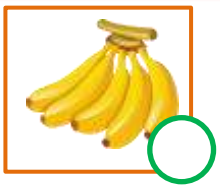

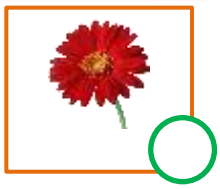

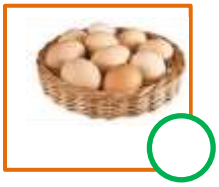

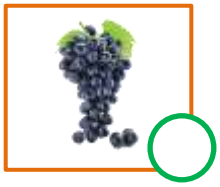

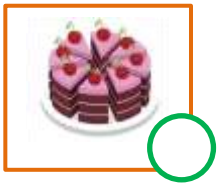

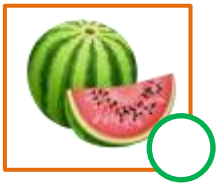

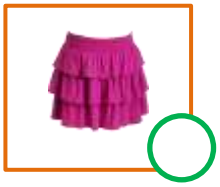

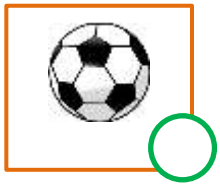

Hangi ürünleri tartarak satın alırız?

Mustafa Kabul

Adı : .....
Soyadı: .....

2. Sınıf
Matematik

Tartma-1

Ürünlerin ağırlıklarını (kütlesini) yazınız.

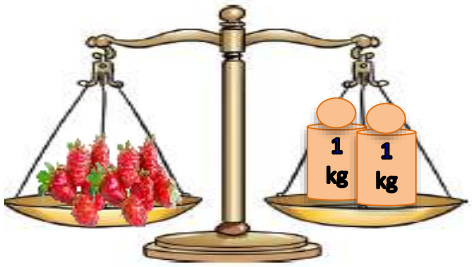

Çileğin ağırlığı .....kg

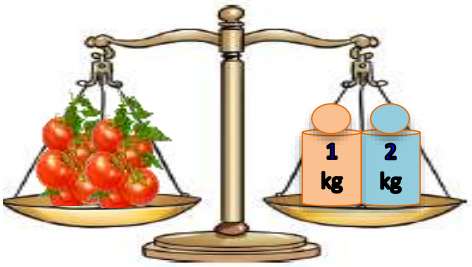

Domatesin ağırlığı .....kg

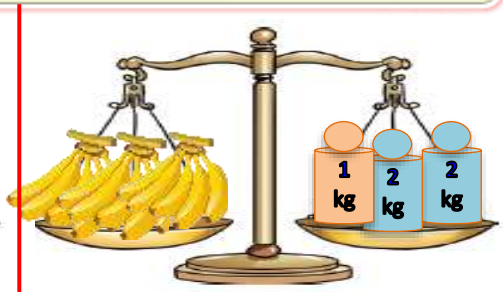

Muzun ağırlığı .....kg

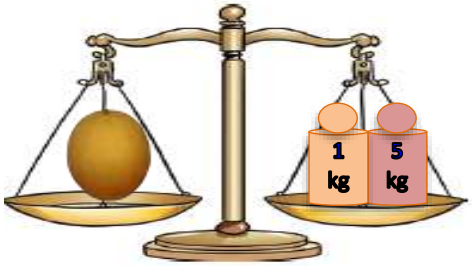

Kavunun ağırlığı .....

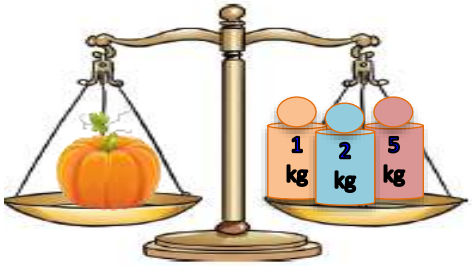

Kabağın ağırlığı .....

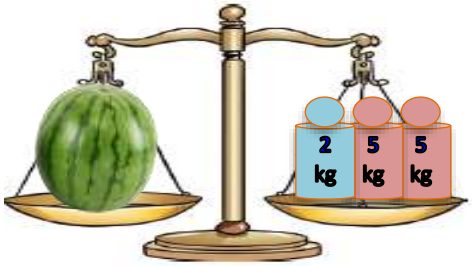

Karpuzun ağırlığı .....

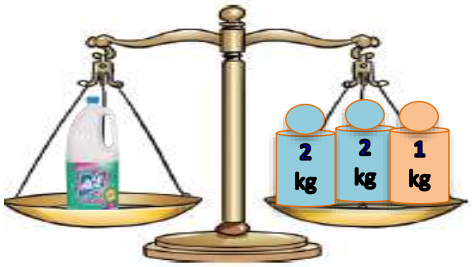

Deterjanın ağırlığı .....

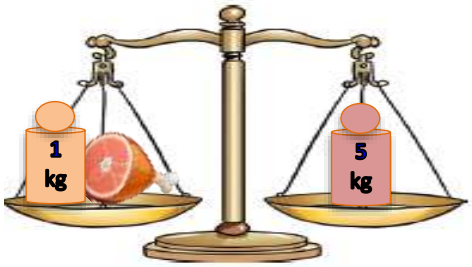

Etin ağırlığı .....

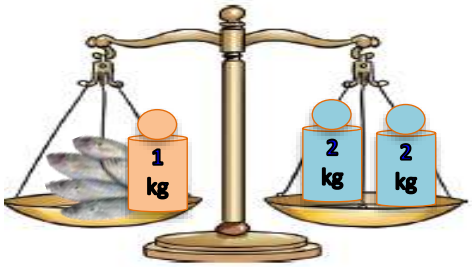

Balıkların ağırlığı .....

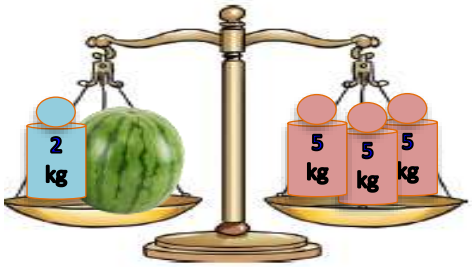

Karpuzun ağırlığı .....

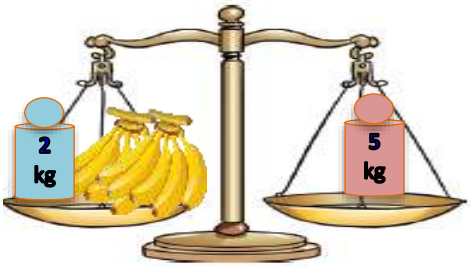

Muzun ağırlığı .....

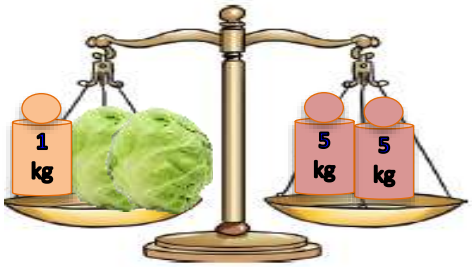

Lahanaların ağırlığı .....

COPYRIGHT

Mustafa Kabul