MATEMATİK

3 • SINIF

Adı Soyadı : .....

Numarası : .....

Konu: Dörtgen, Beşgen, Altıgen ve Sekizgen

Dörtgen, Beşgen, Altıgen ve Sekizgen

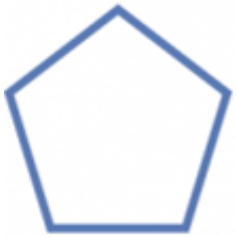

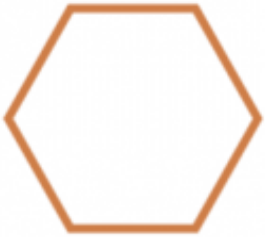

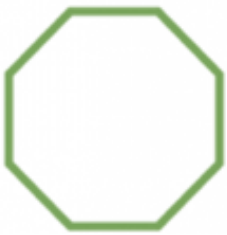

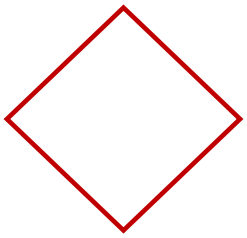

Aşağıdaki geometrik şekillerin adlarını altlarına yazınız.

....

Aşağıdaki noktalı kağıda cetvel kullanarak dörtgen, beşgen, altıgen ve sekizgen çizelim.

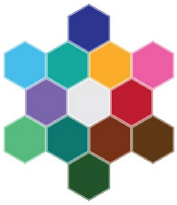

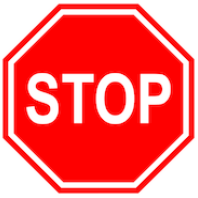

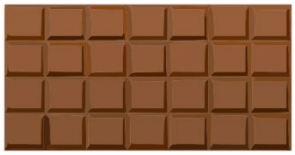

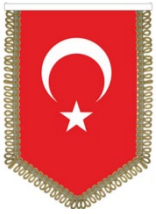

Aşağıdaki görsellerin benzediği geometrik şekilleri altlarına yazalım

....

Aşağıdaki şekillerin kenar ve köşe sayılarını bulalım.

	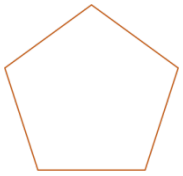	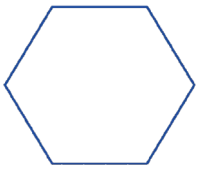	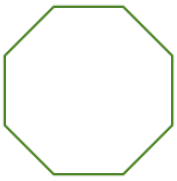	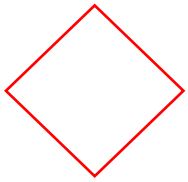
Adı				
Kenar Sayısı				
Köşe Sayısı				

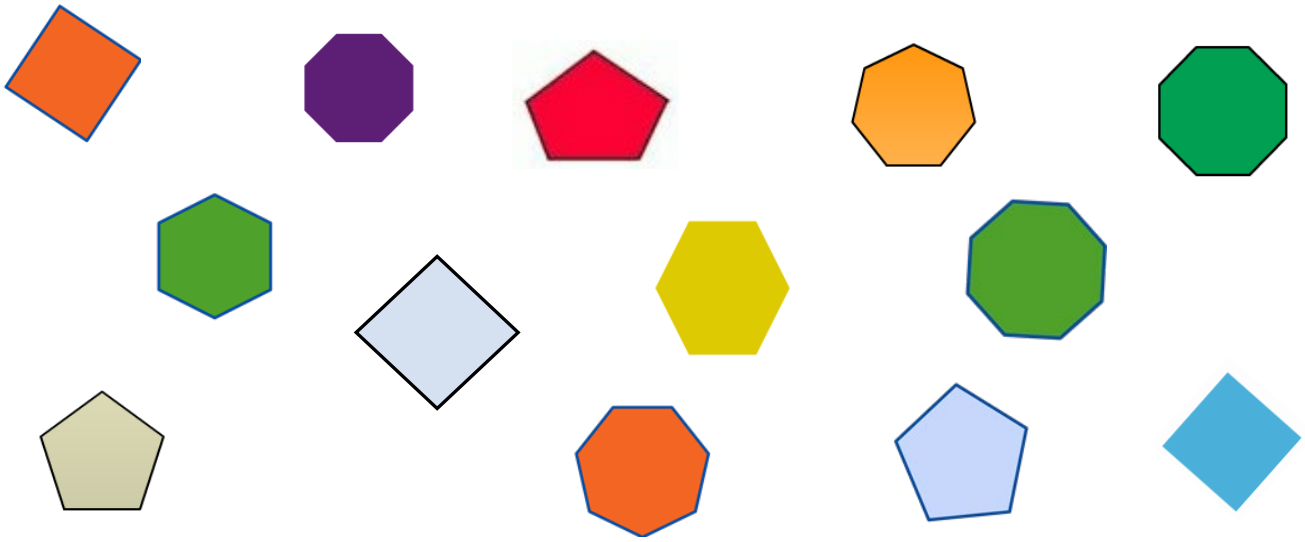

Aşağıda verilen şekillerin sayılarını noktalı yerlere yazalım.

Dörtgen Sayısı:	Beşgen Sayısı:	Altıgen Sayısı:	Sekizgen Sayısı: .....

Aşağıdaki geometrik şekillerin kenar sayılarını verilen harflere göre çoktan aza doğru sıralayınız.

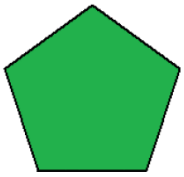

A

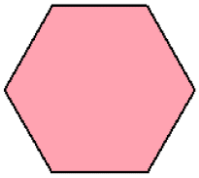

B

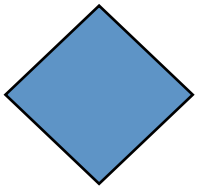

C

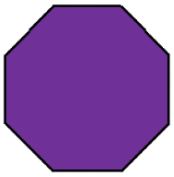

D

.....