
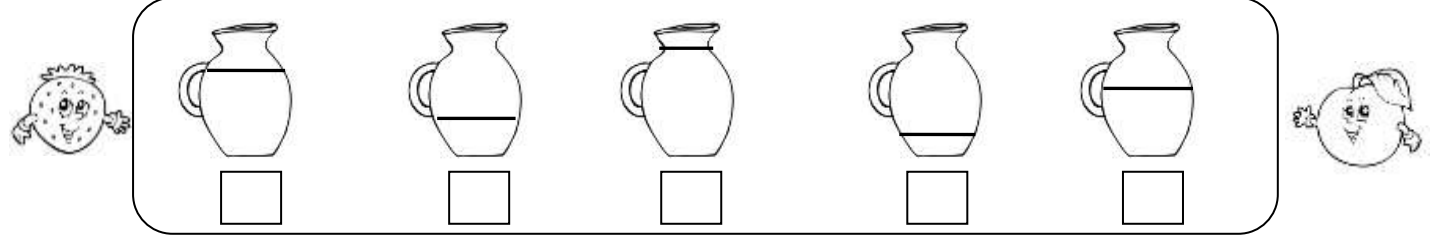





SIVILARI ÖLÇME

1. Etkinlik: Aşağıdaki kaplardaki sıvı miktarlarını çoktan aza doğru sıralayalım.



2. Etkinlik: Kutudaki birinci kabı hangisini kullanarak daha çabuk doldurabiliriz?

