MATEMATİK

1. SINIF

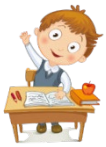

Adı Soyadı : .....

Numarası : .....

Konu: Geometrik Şekiller 1

Geometrik şekillerin adlarını yazalım.

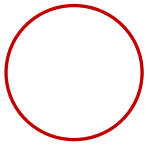

.....

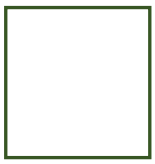

.....

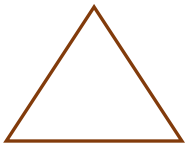

.....

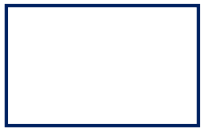

.....

Tablodaki noktalı yerleri doldurunuz.

Geometrik şekil	Adı	Köşe sayısı	Kenar sayısı
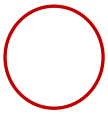	.....	.....	.....
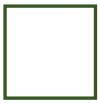	.....	.....	.....
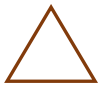	.....	.....	.....
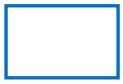	.....	.....	.....

Kutularda özellikleri belirtilen geometrik şekilleri eşleştirelim.

Kenarım yok.

Dört eşit kenarım var.

Üç kenarım

Dört kenarım var. Birbirine eşit iki uzun iki kısa kenarım var.

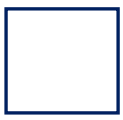

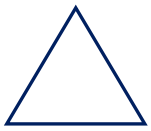

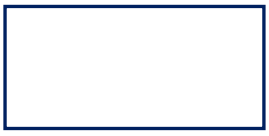

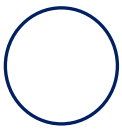

Aşağıdaki geometrik şekillerin oklarla gösterilen yerlerine adlarını yazınız.

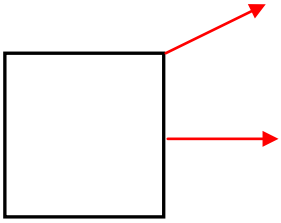

.....

.....

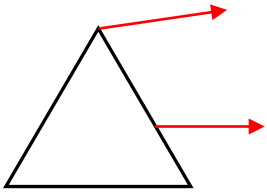

.....

.....

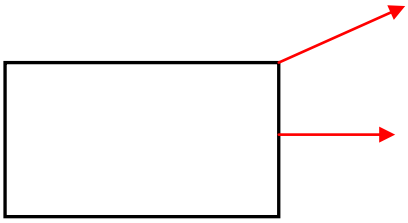

.....

.....

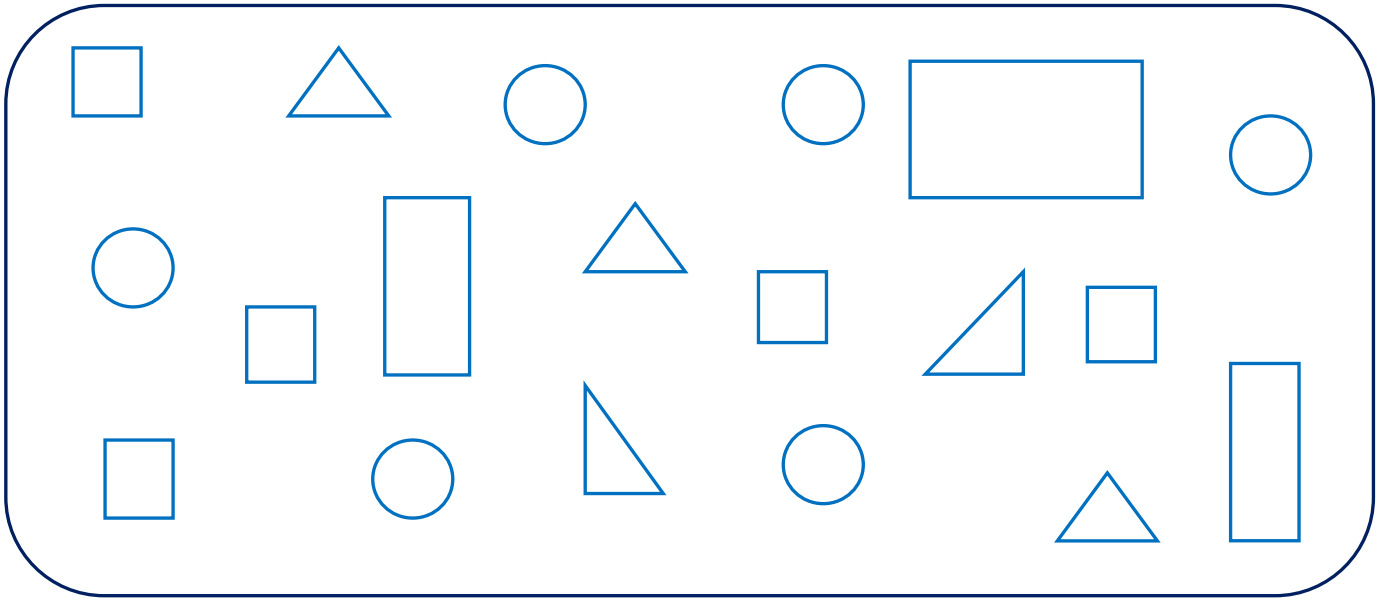

Aşağıdaki tablonun içinde kaç tane geometrik şekil olduğunu bulup şekillerin karşısına yazınız.

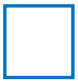 :

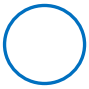 :

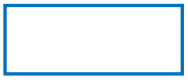 :

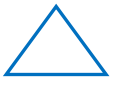 :

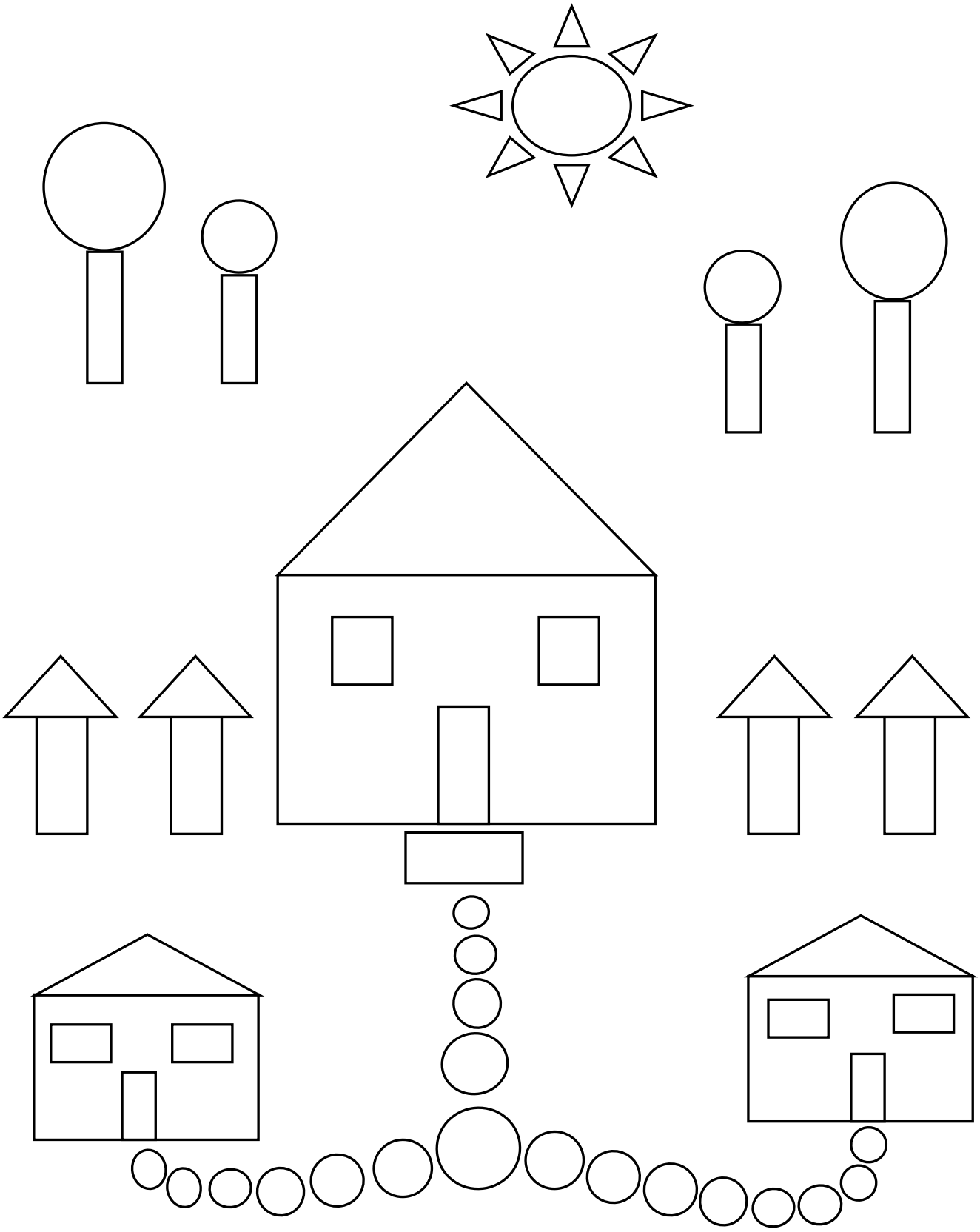

Aşağıdaki resimde üçgenleri yeşile, çemberleri sarıya, dikdörtgenleri kahverengine, kareleri maviye boyayınız. Geometrik şekillerin sayılarını yazınız.

Kare: Üçgen: Çember: Dikdörtgen: