MATEMATİK

2·SINIF

Adı Soyadı : .....

Numarası : .....

Konu: Deste ve Düzine Etkinliği 2

Aşağıdaki gruplarda verilen varlıklardan bir destesini boyayınız.

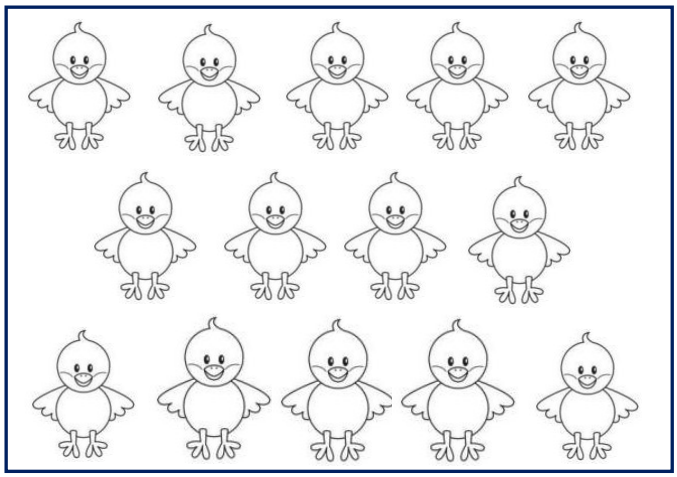

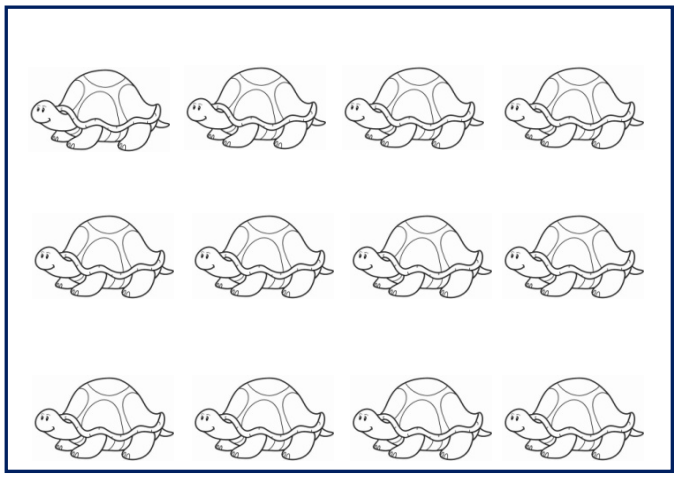

Aşağıdaki gruplarda verilen varlıklardan bir düzinesini boyayınız.

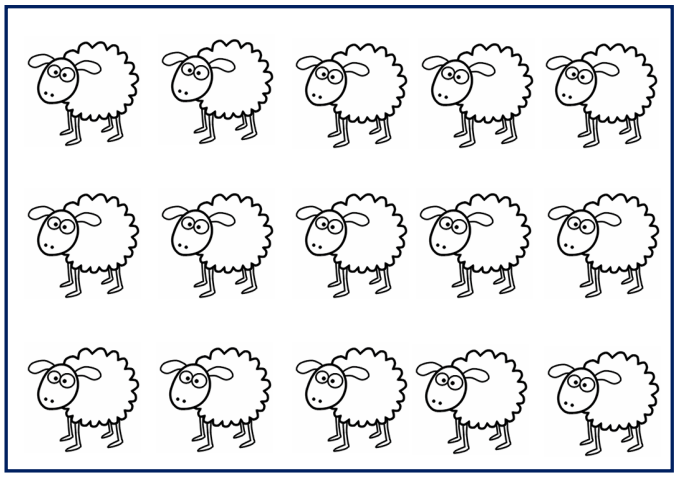

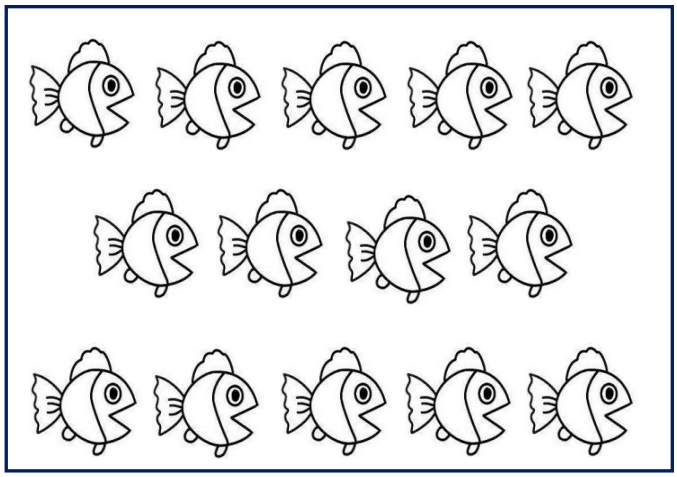

Aşağıda verilen fındıkları bir desteye tamamlayınız

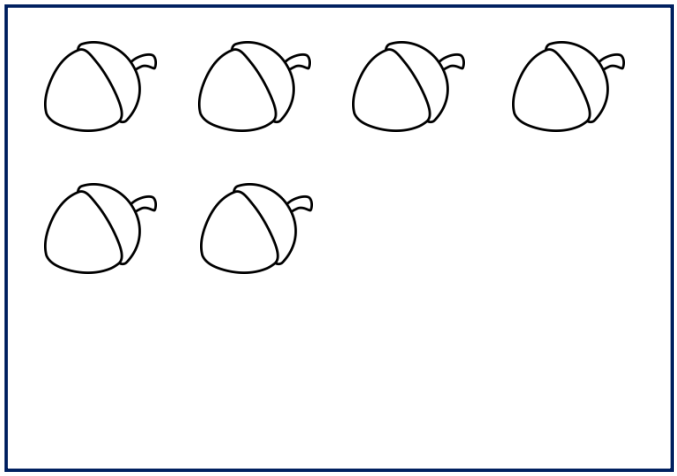

Aşağıda verilen elmaları bir düzineye tamamlayınız

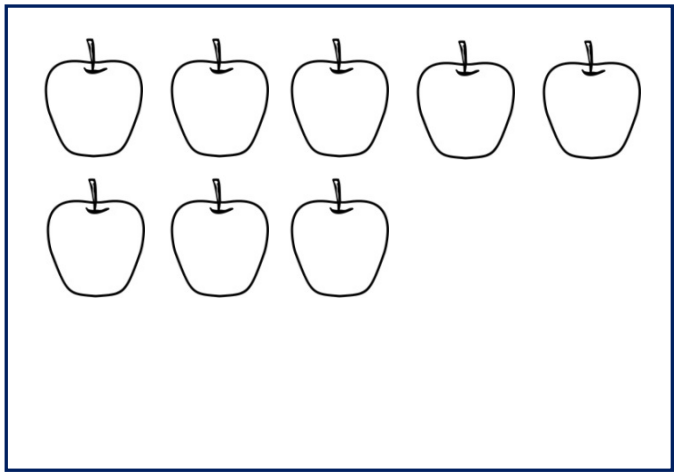

Aşağıdaki görsellere bakarak boşlukları tamamlayınız.

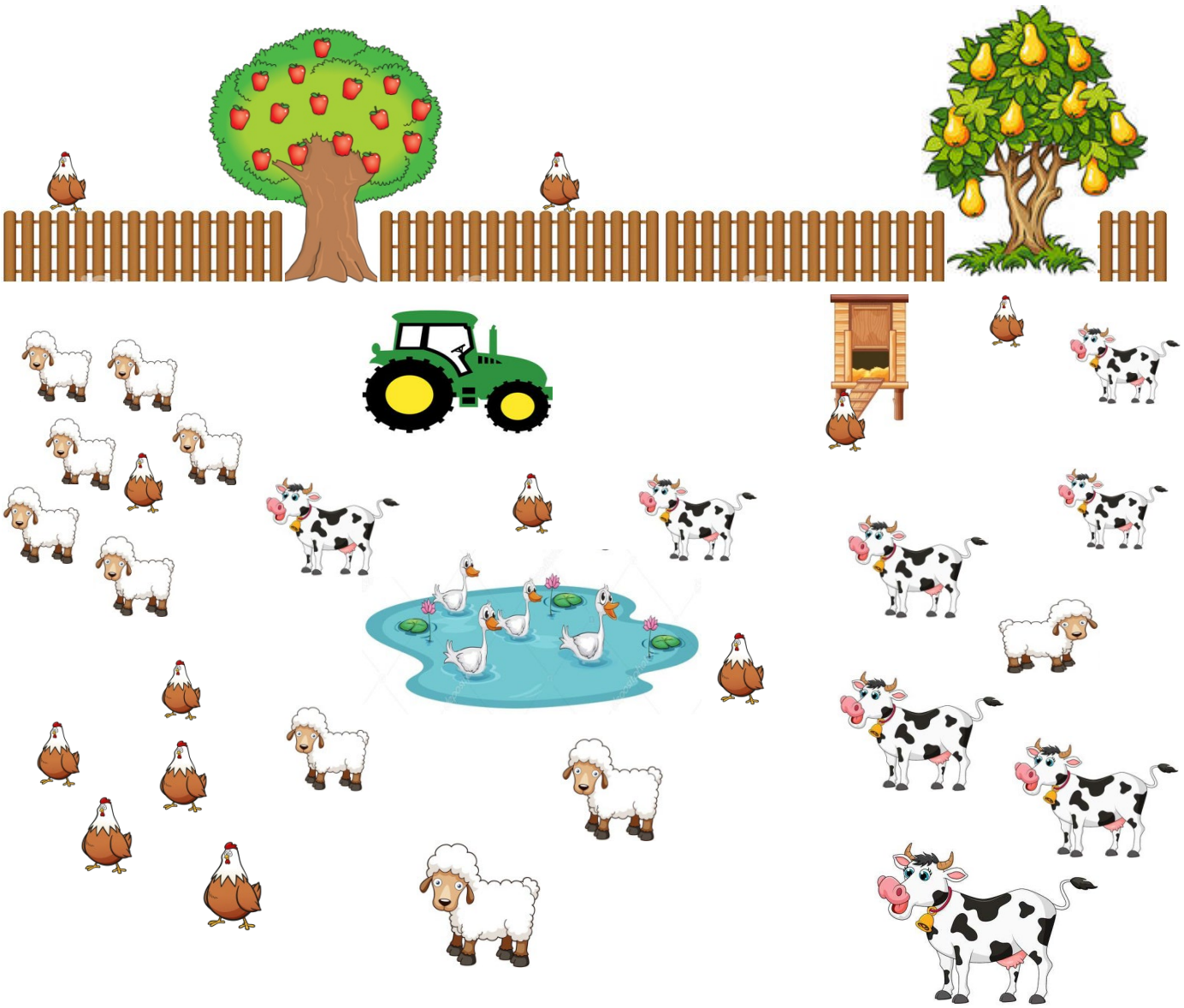

1) Çiftlikte bir deste ..... vardır.

2) Çiftlikte bir düzine ..... vardır.

3) Çiftlikteki armut ağacında ..... tane daha armut olsa 1 deste olur.

4) Çiftlikteki elma ağacındaki elmalar 1 düzineden ..... tane fazladır.

5) Göldeki ördekler 1 desteden ..... tane eksiktir.

6) Çiftliğe ..... tane daha inek gelirse 1 düzine inek olur.

7) Bir düzine bir desteden ..... tane fazladır.